Rekenslangen 0-50

Volg de „bal" en los tegelijkertijd de sommen op.
Klopt de uitkomst aan het einde, krijg je een punt.

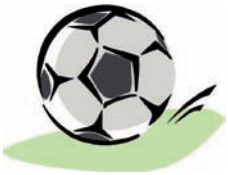

32 +14 ☐ -28 ☐ -5 ☐

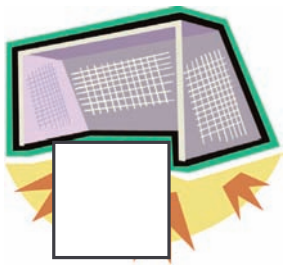

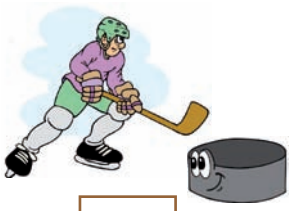

7 +42 ☐ -38 ☐ -7 ☐ +24 ☐

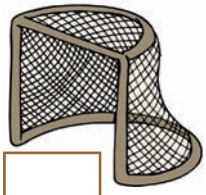

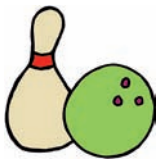

12 -9 ☐ +38 ☐ -18 ☐

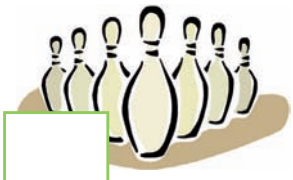

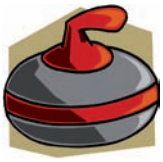

25 +23 ☐ -26 ☐ +28 ☐

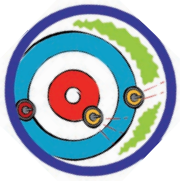

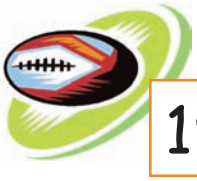

19 +18 ☐ +12 ☐ -15 ☐

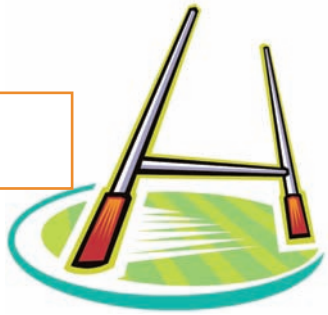

Hoeveel punten heb je verdiend? ☐

JI © Aduis